ní do 100 bez přechodu desítek

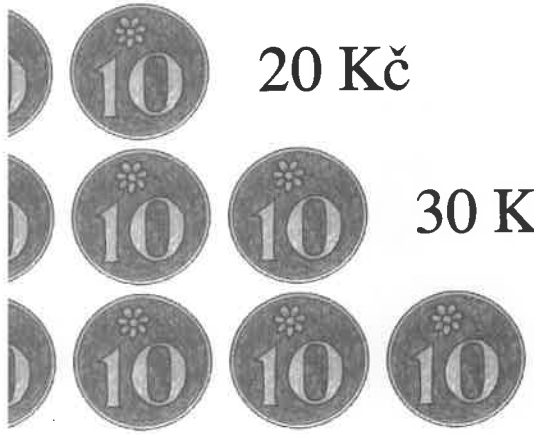

20 Kč

30 Kč

40 Kč

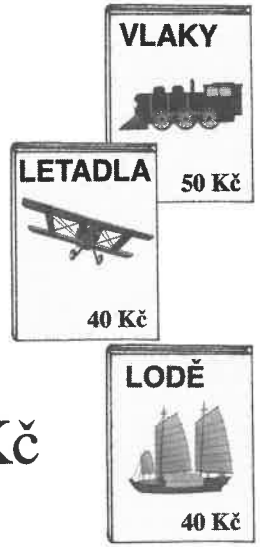

ej a piš výsledky:

10 =	30 + 40 =	40 + 30 =	70 + 20 =
10 =	50 + 10 =	60 + 20 =	80 + 10 =
20 =	50 + 30 =	60 + 30 =	20 + 70 =
20 =	50 + 40 =	30 + 60 =	70 + 30 =

ečky přepiš do sešitu, počítej, nech se oznámkovat:

1.	2.	3.	4.	5.
1 =	37 + 3 =	25 + 4 =	74 + 5 =	58 – = 51
4 =	63 + 4 =	88 + 2 =	33 + 5 =	35 – = 34
4 =	25 + 5 =	91 + 5 =	92 + 7 =	87 – = 85
3 =	48 – 4 =	80 – 6 =	98 – 7 =	32 + = 38
2 =	67 – 3 =	50 + 7 =	69 – 9 =	89 – = 82
2 =	53 + 5 =	23 + 7 =	20 + 9 =	96 – = 91
2 =	28 – 5 =	31 + 7 =	31 + 9 =	49 – = 43
4 =	38 – 3 =	30 – 4 =	59 – 9 =	30 + = 38
3 =	69 – 4 =	47 – 4 =	39 – 6 =	55 + = 60
7 =	86 + 3 =	90 – 8 =	60 – 7 =	91 + = 99

ej po čtyřech, chybějící násobky čtyř doplň:

Slovní úlohy

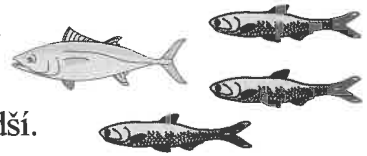

1. Rybář chytil 25 ryb, 4 z nich pustil, protože byly malé. Kolik ryb si ponechal?
2. Tatínkovi je 39 let, maminka je o 6 let mladší. Kolik roků je mamince?
3. V tramvaji jelo 87 osob. Na zastávce 7 osob vystoupilo a 9 osob nastoupilo. Kolik cestujících jelo dále?
4.

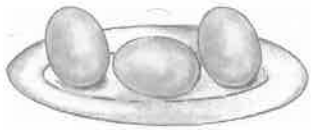

V zahradě je 28 jabloní a 22 hrušní. O kolik jabloní je v zahradě víc než hrušní?

5. Hospodyně koupila 30 vajec, 3 spotřebovala při vaření. Kolik vajec jí zbylo?
6. Truhlář měl v zásobě 85 dvoumetrových prken. Z těchto prken 4 prodal. Kolik dvoumetrových prken mu zbylo?
7. Ve třídě je dnes 23 žáků, 5 jich chybí. Kolik žáků chodí do této třídy?
8. Tomáš se zeptal dědečka, kolik je mu let. Dědeček odpověděl, že mu chybí 2 roky do sedmdesátky. Kolik roků je dědečkovi?
9. Pavel má 38 kuliček, Ivan jich má o 5 méně. Kolik kuliček má Ivan? Kolik kuliček mají oba dohromady?
10. Lenka má 22 korálků. Eva má stejné korálky, ale má jich na šňůrce navlečeno o 6 více než Lenka. Kolik korálků má Eva na šňůrce?

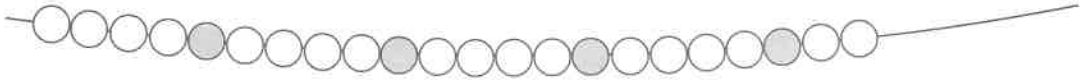

Dokresli Eviny korálky:

Eva má na šňůrce navlečeno _____ korálků.

Seřaď čísla od nejmenšího po největší, vyřeš tajenku:

99	63	54	79	87	45	78	96	82
Ě	Á	V	Í	E	CH	L	T	M

Seřazená čísla: | | | | | | | | | |